**CAMBRIDGE INTERNATIONAL SCHOOL, PHAGWARA**
**MID TERM (2018-19)**
**REVISION**
**GRADE-3**
**ENGLISH**

**Time: 1.5 Hrs** **Maximum marks: 40**

**The question paper is divided into four sections:**

**Section A: Reading 9 Marks**
**Section B: Grammar 8Marks**
**Section C: Writing 13Marks**
**Section D: Literature 10 Marks**

**General Instructions:**

- **All questions are compulsory.**
- **You may attempt any section at a time.**
- **All questions of that particular section must be attempted in the correct order.**

## Section-A

## READING

**A1. Read the following poem carefully: (8)**

Cultivate good habits
Give up the habits
That are bad.

Obey elders and
Love the youngers
Be a wonderful lad.

Never tell a lie
Always speak the truth
Make no one sad

Spread happiness
Bring joy
To your Mom and Dad!

1. Write any two good habits that you should have. (2)

a. _____

b._____

2. Find words in the poem that are opposite in meaning to the following: (4)

a. elders-

b.good

c.lie-

d.happy-

3. What good habits should a child poss? (3)

**Section-B**

**GRAMMAR**

**B1.Fill in the blanks using the correct form of verb:--(4)**

Dev _____ 1(have) an idea. He _____ 2(whisper) something into his sister's, Jia's ear. She _____ 3(get) up at once. The witch _____ 4(see) this and immediately _____ 5(run) towards the little girl to catch her. Dev hurriedly _____ 6(come) from behind and _____7 (push) the wicked witch into the boiling water.The little children _____8(run) out of the cottage. They were free now.

**B2. Choose the suitable option:-- (4)**

My mother _____1(was, is) a religious woman. She _____2(go,goes) to the temple everyday.One day I saw her when she _____3 (was,were) praying to God. She _____4(is,was) begging God to bless everyone. She never _____ 5(demand,demands) much for herself. She _____ 6(is,are) very contended with her life. I _____7(love,loves) my mother very much. She also _____8(love,loves) me.

**Section-C**

**WRITING**

**C2. Write a paragraph on 'Benefits of morning walk'. Use the given hints: (7)**

- **The best exercise**
- **Fills us with energy**

- **Refreshes our mind and body**
- **Improves our blood circulation**
- **Reduces weight**
- **Close contact with nature**

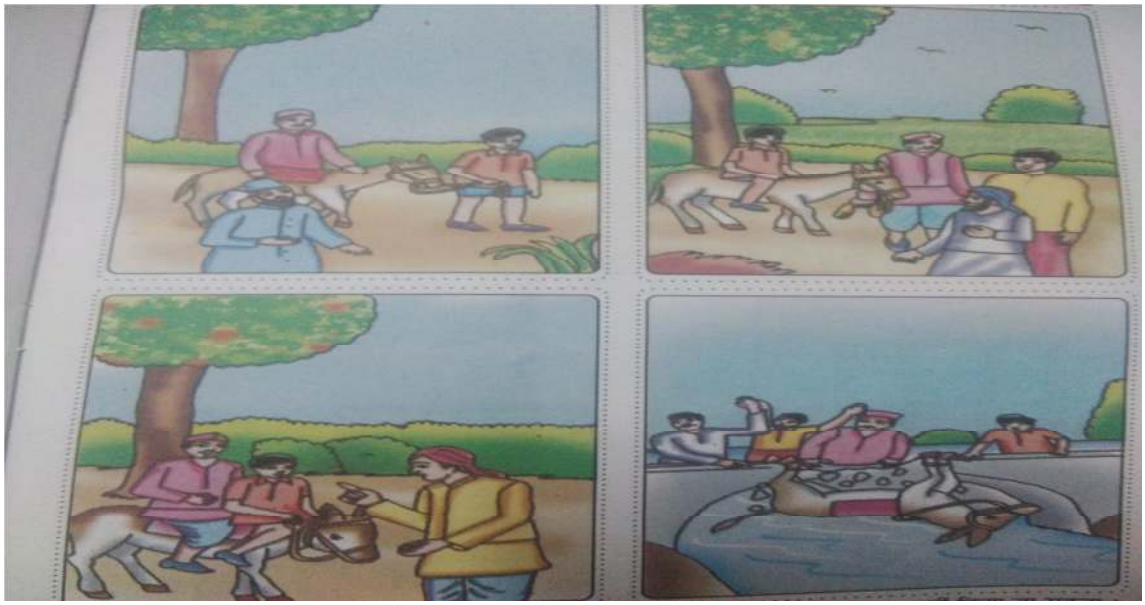

**C3. Look at the pictures given below to frame a meaningful story. (6)**
**You can use the hints given below:**

- **Father and son walked to fair with a donkey--- people teased**
- **Father sat on the donkey --- people teased**
- **Son sat on the donkey--- people teased**
- **Both sat on the dokey--- people teased**
- **Both threw the donkey in river--- people teased**
- **We can not please everyone**

**Section-D**

**COURSEBOOK**

**D1. Read the extracts and answer the following questions .(4)**

**(A) "Amin, pay back the debt you owe from me. Give me 500 silver coins for eggs you bought"**

(i) Who is speaking and why?

(ii) What dept was taken by Amin?

(iii) Did Amin give 500 silver coins to the speaker?

(iv) Give opposite of ‘dept’.

**D2.Answer the following questions :-- (6)**

1. Why did MullaNasruddin agree to give half share of his crop?
2. Do you think any pot could keep Guddi healthy?
3. What was the matter with Tom’s toe?

अर्द्धवार्षिक दोहराई परीक्षा (2018-19)
विषयः हिन्दी
कक्षाः तीन
अधिकतम अंकः40

**निर्देशानुसार प्रश्नों के उत्तर देंः**
**कः प्रश्न पत्र चार खंडों में विभक्त है,क,ख,ग तथा घ।**
**खः प्रत्येक प्रश्न को ध्यान से पढ़ें।**
**गः क्रमानुसार प्रश्नों के उत्तर दें।**
**घः साफ और सुंदर शब्दों में लिखें।**
.

(भाग-क)

(1) निम्नलिखित गद्यांश को पढ़कर प्रश्नों के उत्तर लिखें - (5)

इस बार सेठ के घर मे सर्दी ही थी।वहाँ केवल बर्फ और ठंडी हवा थी।उसके बाग में एक भी फूल नहीं था। सेठ सोचता जल्द ही मौसम बदलेगा, लेकिन न बसंत आया ना गर्मी। एक दिन सेठ कमरे में उदास लेटा था कि उसने सुना एक छोटी सी चिड़िया गा रही है। बसंत का मौसम आया।सभी जगह सुंदर सुंदर छोटे फूल खिलने लगे ।चिडियाँ चहचहाने लगीं ।परन्तु सेठ खुश नही था।

i) सेठ के घर मे कौन सा मौसम था ?
(क) बरसात (ख) गर्मी (ग) सर्दी
ii) बाग में कौन गा रहा था ?
(क) कोयल (ख) मोर (ग) चिड़िया
iii) " फूल " शब्द के दो पर्यायवाची लिखें ?
iv)सेठ उदास होकर कहाँ लेटा था ?
(क) कमरे में (ख) बाग में (ग) आंगन मे
v) गद्यॉंश में से 2 सर्वनाम शब्द चुन कर लिखें।

प्रः2 निम्न पद्यांश को पढ़कर दिए गए प्रश्नों के उत्तर लिखें ः (5)

आया वसंत आया वसंत
छाई जग में शोभा अनंत।
सरसों खेतों में उठी फूल
बौरें आमों में उठी झूल
बेलों में फूले नए फूल
पल में पतझड़ का हुआ अंत।
लेकर सुगंध बह रहा पवन
हरियाली छाई है बन-बन,
सुंदर लगता है घर-आंगन
प्राणों में भरता है हर्ष उमंग।।

**(i)** वसंत आने पर जग में क्या छाई है?
(क) काली घटा (ख) शोभा अनंत (ग) उदासी
**(ii)** सरसों के खेतों में क्या उठी है?
(क) घास (ख) धूल (ग) फूल

**(iii)** पल में किस का हुआ अंत है?

(क) पतझड का (ख) फूलों का (ग) पक्षियों का

**(iv)** पवन क्या लेकर बह रही है?

(क) बदबू (ख) सुगंध (ग) मिट्टी

v) **एक रेफ (ˊ)तथा एक(ु)पदेन मा**त्रा का शब्द ढूँढकर लिखें

(भाग-ख) (10)

(3) मेरा जन्मदिन विषय पर 100 से 150 शब्दों का अनुच्छेद लिखें ।

(4)

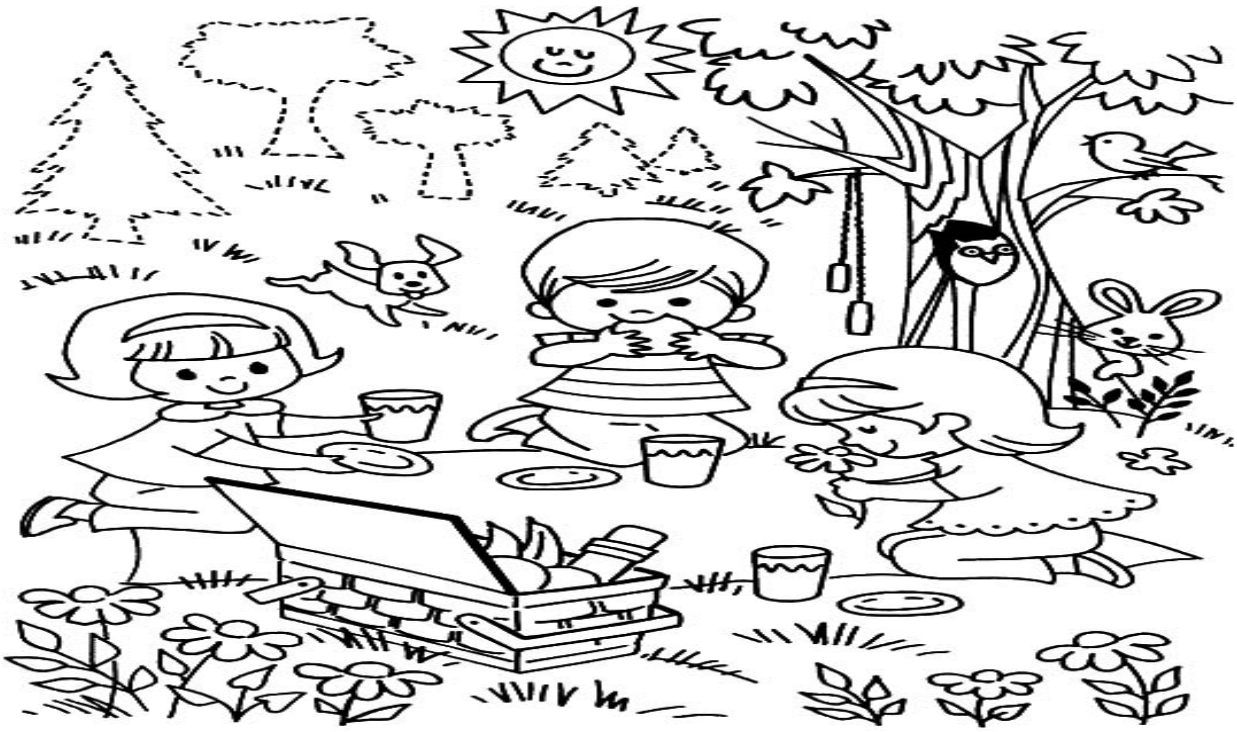

चित्र वर्णनः नीचे दिए गए चित्र को देख कर 6 वाक्य लिखें।

(भाग- ग)

(5) चित्र देखकर दो -दो पर्यायवाची शब्द छाँटकर लिखिए- (2)

| |
|---|
| सदन अग्नि नरेश अनल नृप आलय |

i) 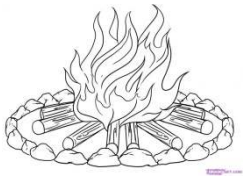 _____ _____

ii) 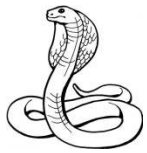 _____ _____

iii) 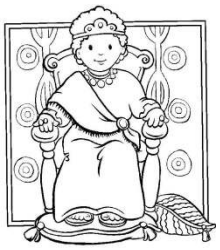 _____ _____

iv) 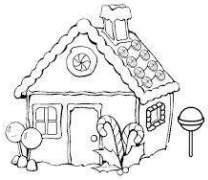 _____ _____

(6) रेखाकिंत संज्ञा शब्दों का सर्वनाम में बदलकर वाक्य पुन: लिखिए– (2)

i) मीनू, मीनू की सहेली के साथ पिकनिक जाएगी।

ii) मैने ने हरीश को बहुत समझाया पर हरीश नही माना।

(7) रिक्त स्थानों में उचित सर्वनाम भरिए- (2)

i) रीना_____सहेली है। (मैं/मेरी)

ii) कमरे में बहुत लोग बैठे हैं,_____ चाय पी ली है। (वह/उन्होने)

(8) निम्नलिखित संज्ञा शब्दों को उत्तर पुस्तिका में उनके भेद सहित लिखिए- (2)

| संज्ञा | भेद |
|---|---|
| i) देश | _____ (भाववाचक/जातिवाचक) |
| ii) बचपन | _____ (व्यक्तिवाचक/भाववाचक) |

(9) दिए गए रेखांकित वाक्यों के लिंग बदलकर लिखें- (2)

i) वर नाच रहा है।

ii) पुजारी पूजा कर रहा है।

(10) दिए गए शब्दों के उचित विलोम शब्द लिखिए- (2)

i) सज्जन ii) यश iii) सुगंध iv) आदर

(भाग -घ)

11)निम्नलिखित प्रश्नों के उत्तर पाठ्य पुस्तक के आधार पर दीजिएः (8)

प्रश्न- i)कोयल को चिड़ियों की रानी क्यों कहते है?

प्रश्न- ii) शीबा देश की राजकुमारी क्या चाहती थी?

प्रश्न- iii) दोनों मालाओं में क्या समानता थी?

12)निम्नलिखित प्रश्नों के उत्तर मूल्यों पर आधारित दीजिएः

प्रश्न- i) क्या अधिक महत्वपूर्ण है बुदधि या धन ? अपने विचार लिखो।

Cambridge INTERNATIONAL SCHOOL
An I-League School
PHAGWARA (Pb.)

I-LEAGUE EDUCATION

Revision Paper (2018-2019)
Grade: 3
Subject: ICT

Duration: $2^{1/2}$hrs.

Maximum marks: 40

Section -A (2+2+2+2+2+2+2+2+2+2=20)

Q1 Write any two uses of computer?

Q2 What is a Soft Copy

Q3

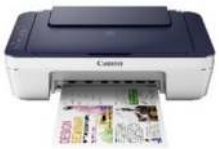

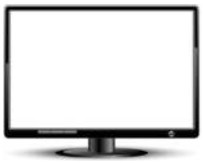

Look at the pictures shown below and write their names.

Q4 What is the difference between **LCD and CRT** monitors?

Q5 Name two Storage devices?

Q6 What is a Software? Give its types.

Q7 Name a software in which we can use to write letters?

Q8 Write any two shape tools?

Q9

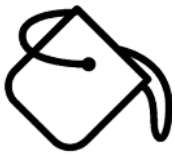

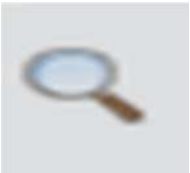

identify the tool.

Q 10 Name two input devices.

Section -B (1+1+1+1+1+1+1+1=8)

**Q11.Rewrite the incorrect statement else write True:**

i. We can **touch** the software with our hands-
ii. A monitor **looks** like a TV Screen-
iii. A computer can work **without** electricity-
iv. Mouse is an**output** device-

v. Pen drive is a **storage device**-

**Q 12.Full forms:**

i. IPO stands for----
**ii.** MU stands for---
**iii.** ALU means---

Section C - (1+1+1+1+1+1+1=7)

Q13.**<u>One word:</u>**

i. It displays all the work that we do on a computer -
ii. A computer can …….. a large amount of information-
iii. A monitor is also known as -
iv. This calculates all the result and displays result on the monitor -
v. This device is used for video chatting –
vi. It is a pointing device used to select the things and draw the pictures-
vii. It a machine that is used for doing different types of work like typing, calculations and storing information-

Section D- (0.5+0.5+0.5+0.5+0.5+0.5+0.5+0.5+0.5+0.5=5)

Q14.**Multiple choice questions**:

i) This software helps to do calculations in a computer:
a) Calculator b) MS Paint
c) Word pad d) all of these

ii) This device is used to play games and move items on the screen.
a) Joystick b) Scanner
c) Monitor d) Web camera

iii) I am used to select any item on the monitor.
a) Mouse b) CPU
c) Printer d) none of these

iv)Which of these is an Application Software
a)Windows 7 b) Linux
c) MS Paint d) MS DOS

v)Which of these is a computer related device
a)Mixer b) Printer
c) Ceiling Fan d) Toaster

vi)It copies a picture and text from paper to computer..
a)light pen b)scanner
c)joystick d)cd

vii)The data and instructions that are entered into a computer is called as..

a)result b)input
c)output d) none of these

viii)Words, pictures, numbers which we enter in a computer is known as.
a)data b)processing
c)work d)all of these

ix)This tool is used to increase or decrease the size of an object.
a)zoom tool b)select tool
c)shape tool d)none of these

x)We can type word in MS Paint using this tool..
a)text tool b)line tool
c)shape tool d)none of these

Cambridge INTERNATIONAL SCHOOL
An I-League School
PHAGWARA (Pb.)

I-LEAGUE EDUCATION

**Revision Paper (2018-19)**

**Grade: 3** | **Subject: MATHS**
**Duration: 1 ½ Hrs.** | **Maximum Marks: 40**
**Teacher Incharge:** | **Name of student:**

---

**Section A** (1+1+1+1=4)

1) 7 hundred +6 tens = __ tens
2) $\frac{1}{4}$ km = ___ m
3) Complete the series
   4350 , 4357 , 4364 , ____ , _____
4) 7 less than smallest 4 digit number = _____

**Section B** (2+2+2+2=8)

5) What must be added to 3496 to get 9000?
6) True / False
   (i) Predecessor of 400 is 401.
   (ii) 0 subtracted from any number gives zero.
7) Convert Kilometres to metres
   7 km 16 m
8) Fill in the boxes

$$\begin{array}{r} 329 \\ \times\ 57 \\ \hline 23\square3 \\ 16\square50 \\ \hline 1\square753 \end{array}$$

**Section – C** (3+3+3+3=12)

9) Put sign > , < or =
   9065 – 4375 ☐ 8460 -4500

10) Raj has 20 balls -- 7 red balls, 4 blue balls and rest are yellow. What Fraction of ball is yellow?

11) Matching (1+1+1)

| | | |
|---|---|---|
| (i) | 5 tens + 10 ones | a) 9000 |
| (ii) | Greatest 4 digit no. using 4 , 0 , 5 | b) 60 |
| (iii) | 8999+ 1 | c) 5540 |

12) Siya has 3446 coins . Her friend has 3700 coins . Who have more coins and how many more ?

**Section – D** (4+4+4+4=16)

13) A society planted 245 trees every day . ((1.5+1.5+1)
   (i) How much they planted in 1 week ?
   (ii) How much he planted in June month?
   (iii) What is value depicted?

14) (i) Calculate one ninth of a collection of 90 chocolates? (2+2)
   (ii) Subtract 7 L456 ml from 9 L 160 ml

15) Raj bought 320 notebooks in first week of July .The number of notebooks increased by 100 in August . Find the total no. of books he bought in 2 weeks?

16) Tick the correct option (1+1+1+1)

(i) 50 × _____ = 15000
   A) 300 C) 100
   B) 30 D) 3000

(ii) Which lie between 70 and 80
   A) 8× 9 C) 9 ×9
   B) 6×7 D) 8 × 5

(iii) Distance between Delhi and Pune is in
   A) Metres C) Km
   B) Cm D) ml

(iv) 45 + __ = 90
   A) 135 C) 35
   B) 45 D) none of these

Cambridge INTERNATIONAL SCHOOL
An I-League School
PHAGWARA (Pb.)

I-LEAGUE EDUCATION

# ਦੁਹਰਾਈ ਪ੍ਰੀਖਿਆ (2018-19)

## ਜਮਾਤ: ਤੀਜੀ

## ਵਿਸ਼ਾ -ਪੰਜਾਬੀ

ਸਮਾਂ: ਕੁੱਲ ਅੰਕ: 40

- ਨੋਟ:-ਸਾਰੇ ਪ੍ਰਸ਼ਨ ਜ਼ਰੂਰੀ ਹਨ।
- ਲਿਖਾਈ ਸਾਫ਼ ਤੇ ਸਪੱਸ਼ਟ ਹੋਣੀ ਚਾਹੀਦੀ ਹੈ।
- ਬਹੁ-ਵਿਲਕਪੀ ਪ੍ਰਸ਼ਨਾਂ ਦੇ ਉੱਤਰ, ਉੱਤਰ-ਪੁਸਤਿਕਾ ਵਿੱਚ ਲਿਖੋ।

## ਭਾਗ - ੳ (ਪੜ੍ਹਨ ਕੌਸ਼ਲ)

**ਪ੍ਰਸ਼ਨ 1 (ੳ) ਹੇਠ ਲਿਖੇ ਪੈਰ੍ਹੇ ਨੂੰ ਪੜ੍ਹ ਕੇ ਪ੍ਰਸ਼ਨਾਂ ਦੇ ਉੱਤਰ ਚੁਣ ਕੇ ਲਿਖੋ :** (3)

ਇੱਕ ਦਿਨ ਹਰਮਨ ਆਪਣੇ ਪਾਪਾ ਨਾਲ ਬਜ਼ਾਰ ਗਿਆ। ਉਹ ਸਕੂਟਰ ਦੇ ਮੂਹਰੇ ਖੜ੍ਹਾ ਸੀ । ਉਸ ਨੂੰ ਸਭ ਕੁਝ ਨਜ਼ਰ ਆ ਰਿਹਾ ਸੀ । ਉਹ ਆਪਣੇ ਪਾਪਾ ਨਾਲ ਨਿੱਕੀਆਂ-ਨਿੱਕੀਆਂ ਗੱਲਾਂ ਕਰਦਾ , ਕਈ ਕੁਝ ਪੁੱਛੀ ਜਾ ਰਿਹਾ ਸੀ । ਉਸ ਦੇ ਪਾਪਾ ਉਸ ਦੀ ਹਰੇਕ ਗੱਲ ਦਾ ਉੱਤਰ ਦੇ ਰਹੇ ਸਨ। ਚੱਲਦੇ- ਚੱਲਦੇ ਉਹ ਬੱਤੀਆਂ ਵਾਲੇ ਚੌਂਕ ਕੋਲ ਪੁੱਜ ਗਏ।

ਪ੍ਰਸ਼ਨ 1 ਹਰਮਨ ਕਿਸ ਦੇ ਨਾਲ ਬਜ਼ਾਰ ਗਿਆ?

ਉੱਤਰ:- (ੳ) ਦਾਦਾ ਜੀ (ਅ) ਪਾਪਾ ਜੀ (ੲ) ਭਰਾ

ਪ੍ਰਸ਼ਨ 2 ਉਹ ਕਿਸ ਦੇ ਮੂਹਰੇ ਖੜ੍ਹਾ ਸੀ?

ਉੱਤਰ:- (ੳ) ਸਾਈਕਲ ਦੇ (ਅ) ਸਕੂਟਰ ਦੇ (ੲ) ਕਾਰ ਦੇ

ਪ੍ਰਸ਼ਨ 3 ਚੱਲਦੇ- ਚੱਲਦੇ ਉਹ ਕਿੱਥੇ ਪਹੁੰਚ ਗਏ?

ਉੱਤਰ:- (ੳ) ਘਰ (ਅ) ਸਕੂਲ (ੲ) ਬੱਤੀਆਂ ਵਾਲੇ ਚੌਂਕ

## ਭਾਗ -ਅ (ਵਿਆਕਰਨ) (15)

**ਪ੍ਰਸ਼ਨ 2 (ੳ) ਬਹੁ-ਵਿਕਲਪੀ ਪ੍ਰਸ਼ਨ :** (1+1+1+1+1+1+1+1+1=9)

1. 'ਨਾਨਾ ' ਸ਼ਬਦ ਦਾ ਸਹੀ ਇਸਤਰੀ ਲਿੰਗ ਚੁਣੋ:

ੳ. ਨਾਨੀ ਅ. ਮਾਮੀ
ੲ. ਭੈਣ ਸ. ਭੂਆ

2. 'ਗਮਲਾ' ਸ਼ਬਦ ਦਾ ਬਹੁ-ਵਚਨ ਸ਼ਬਦ ਚੁਣੋ:

ੳ. ਕਿਆਰੀ ਅ. ਕਲਮੇ

ੲ. ਗਮਲੇ ਸ. ਗਮਲੀ

3. 'ਤਾਲਾ' ਦਾ ਸਹੀ ਬਹੁ-ਵਚਨ _____ ਹੈ।

ੳ. ਚਾਬੀ ਅ. ਤਾਲੇ

ੲ. ਕੁੰਜੀ ਸ. ਸੋਟੀ

4. 'ਮੋਟਾ' ਸ਼ਬਦ ਦਾ ਵਿਰੋਧੀ ਸ਼ਬਦ ਚੁਣੋ:

ੳ. ਮਾੜਾ ਅ. ਪਤਲਾ

ੲ. ਲੰਬਾ ਸ. ਸੁਸਤ

5 . 'ਸ਼ੈਹਰ' ਸ਼ਬਦ ਦਾ ਸ਼ੁੱਧ ਸ਼ਬਦ _____ ਹੈ।

ੳ. ਸ਼ਹਿਰ ਅ.ਪੇਂਡੂ

ੲ. ਕਸਬਾ ਸ. ਕਾਰੇ

6. 'ਹਾਥ' ਸ਼ਬਦ ਦਾ ਸ਼ੁੱਧ ਸ਼ਬਦ ਚੁਣੋ:

ੳ. ਬਾਂਹ ਅ. ਹੱਥ

ੲ. ਮੂੰਹ ਸ. ਨੱਕ

**(ਅ) ਹੇਠ ਲਿਖੇ ਸ਼ਬਦਾਂ ਵਿੱਚੋਂ ਗਿਣਤੀ ਦਾ ਸ਼ੁੱਧ ਪੰਜਾਬੀ ਸ਼ਬਦ ਚੁਣ ਕੇ ਲਿਖੋ :**

1. (ੳ) ਅੱਠ (ਅ) ਅਠਹ (ੲ) ਐਠ

2. (ੳ) ਬਿਤਾਲੀ (ਅ) ਬਤਾਲੀ (ੲ) ਬੈਤਾਲੀ

3. (ੳ) ਗਿਆਰਾਂ (ਅ) ਗਿਆਰੇਂ (ੲ) ਗਿਆਰਏ

**(ੲ) ਬਿਨਾਂ ਬਹੁ-ਵਿਕਲਪੀ :** ( 1+1+1+1+1+1=6)

**1. ਹੇਠ ਲਿਖੇ ਅੰਕਾਂ ਨੂੰ ਸ਼ਬਦਾਂ ਵਿੱਚ ਲਿਖੋ:**

(ੳ) 37 (ਅ) 48

**2. ਹੇਠਾਂ ਦਿੱਤੇ ਵਾਕਾਂ ਵਿੱਚੋਂ ਕਿਰਿਆ ਸ਼ਬਦ ਲੱਭ ਕੇ ਲਿਖੋ:**

1. ਕਿਰਨ ਬਰਤਨ ਸਾਫ਼ ਕਰ ਰਹੀ ਹੈ।

2. ਦਮਨ ਨੱਚ ਰਹੀ ਹੈ ।

**3. ਹੇਠਾਂ ਦਿੱਤੇ ਵਾਕਾਂ ਵਿੱਚੋਂ ਨਾਂਵ ਸ਼ਬਦ ਲੱਭ ਕੇ ਲਿਖੋ:**

1. ਦਿੱਲੀ ਭਾਰਤ ਦੀ ਰਾਜਧਾਨੀ ਹੈ ।

2. ਅਲਮਾਰੀ ਦਾ ਰੰਗ ਲਾਲ ਸੀ ।

## ਭਾਗ (ੲ) ਪ੍ਰਭਾਵਸ਼ਾਲੀ ਲਿਖਣ ਕੌਸ਼ਲ

**ਪ੍ਰਸ਼ਨ 3. "ਮੈਂ" ਵਿਸ਼ੇ ਤੇ ਪੰਜ -ਛੇ ਲਾਈਨਾਂ ਲਿਖੋ ।** (5)

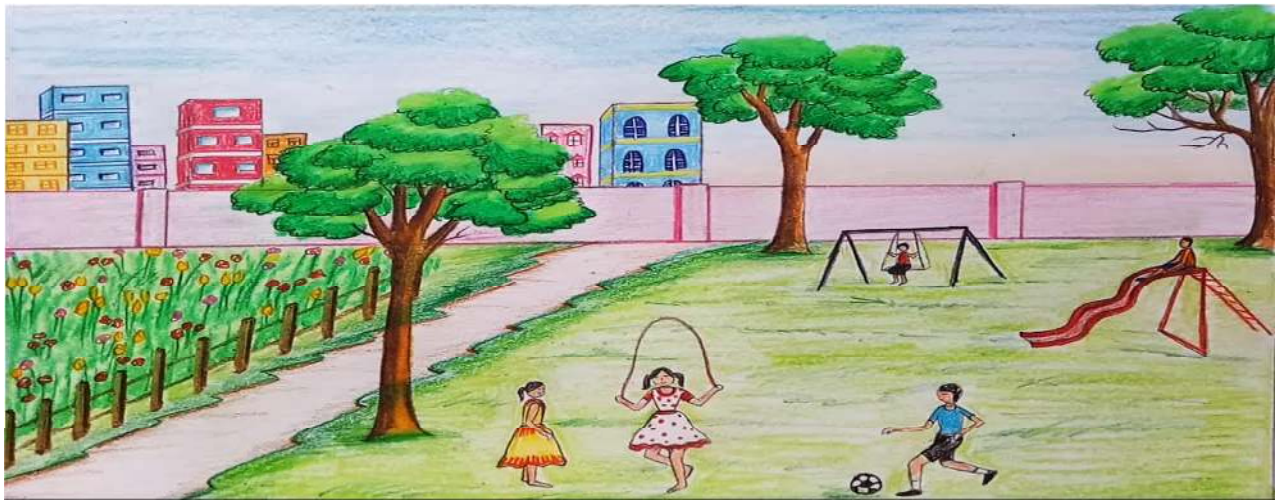

**ਪ੍ਰਸ਼ਨ 4. ਹੇਠ ਦਿੱਤੀ ਤਸਵੀਰ ਦੇਖ ਕੇ ਤਿੰਨ ਲਾਈਨਾਂ ਲਿਖੋ ।** (3)

## ਭਾਗ-ਸ (ਪਾਠ ਪੁਸਤਕ ਤੇ ਅਧਾਰਿਤ)

**ਪ੍ਰਸ਼ਨ 5:- (ੳ) ਹੇਠ ਲਿਖੇ ਸ਼ਬਦਾਂ ਦੇ ਅਰਥ ਲਿਖੋ:-** (1+1=2)

1. ਸਬਕ ਸਿਖਾਉਣਾ 2. ਮਨ ਪਰਚਾਇਆ

**(ਅ) ਵਾਕ ਬਣਾਉ:-** (1+1=2)

1. ਪ੍ਰਣਾਮ 2. ਦੁਕਾਨਦਾਰ

**(ੲ) ਖਾਲੀ ਥਾਂਵਾਂ ਭਰੋ:-** (1+1=2)

1. ਦੋਵੇਂ ਦਾਦਾ-ਪੋਤਾ ਰੋਜ਼ ਤਾਜ਼ੀ _____ ਲੈਣ ਜਾਂਦੇ ਸਨ । (ਸਬਜ਼ੀ,ਦਹੀ)
2. ਅਨਮੋਲ ਦਾ ਮਨ ਸਿਰਫ਼ _____ ਵਿੱਚ ਹੀ ਲੱਗਦਾ ਸੀ । (ਮੇਲੇ, ਖੇਡਾਂ)

**(ਸ) ਸਹੀ ਅਤੇ ਗਲਤ ਦਾ ਨਿਸ਼ਾਨ ਲਗਾਉ :-** (1+1=2)

1. ਮੱਝਾਂ ਨੇ ਕਿਸੇ ਦੇ ਖੇਤ ਉਜਾੜ ਦਿੱਤੇ ।
2. ਅਨਮੋਲ ਨੂੰ ਸਕੂਲ ਜਾਣਾ ਪਸੰਦ ਸੀ ।

**(ਹ) ਸਹੀ ਉੱਤਰ ਚੁਣੋ:-** (1+1=2)

1. ਗੁਰੂ ਨਾਨਕ ਦੇਵ ਜੀ ਦੇ ਪਿਤਾ ਜੀ ਦਾ ਕੀ ਨਾਂ ਸੀ?

(ੳ) ਮਹਿਤਾ ਜੀ (ਅ) ਮਹਿਤਾ ਕਾਲੂ ਜੀ (ੲ) ਕਾਲੂ ਦਾਸ

2. ਤੂਤੀ ਸੁਣ ਕੇ ਕੌਣ ਨੱਸੀ-ਨੱਸੀ ਆਈ ?

(ੳ) ਗੀਤਾ (ਅ) ਜੋਤੀ (ੲ) ਰਾਣੋ

(ਕ) ਹੇਠ ਲਿਖੇ ਪ੍ਰਸ਼ਨਾਂ ਦੇ ਉੱਤਰ ਲਿਖੋ:- (1+1+1+1=4)

1. ਅਨਮੋਲ ਨੇ ਸਕੂਲ ਨਾ ਜਾਣ ਲਈ ਕੀ ਬਹਾਨਾ ਬਣਾਇਆ ?

2. ਹਾਥੀ ਨੂੰ ਵੇਖਣ ਲਈ ਕੌਣ- ਕੌਣ ਆਇਆ ?

3. ਦਾਦਾ ਜੀ ਨੇ ਦੁਕਾਨਦਾਰ ਨੂੰ ਕਿਹੜੇ-ਕਿਹੜੇ ਫਲ਼ ਦੇਣ ਲਈ ਕਿਹਾ ?

4. ਪਿੰਡ ਦੇ ਹਾਕਮ ਦਾ ਕੀ ਨਾਂ ਸੀ ?

Cambridge INTERNATIONAL SCHOOL
An I-League School
PHAGWARA (Pb.)

I-LEAGUE EDUCATION

**Revision paper (2018-19)**

**Grade: 3**

**Subject: SCIENCE**

**Duration: 90 min** **Maximum Marks:**

---

**General Instructions:**

- **Read the question paper carefully during the READING TIME.**
- **The question paper comprises of 4 sections i.e. Section A,B,C and D.**
- **Section A carries 5 questions of 1 mark(s) each.**
- **Section B carries 5 questions of 2 mark(s) each**
- **Section C carries 5 questions of 3 mark(s) each.**
- **Section D carries 2 questions of5 mark(s) each.**
- **Attempt the subparts of the questions (IF ANY) with the main question only.**
- **All the questions are compulsory. Answers must be properly numbered.**
- **Handwriting should be readable.**
- **Paper must neat and tidy, avoid cutting and overwriting.**
- **Calculations (if any) must be done in the right margin of the answer sheet.**

## Section A (1+1+1+1+1=5m)

**Multiple choice questions**

1. A _____ eats both plants and flesh of other animals.

A) Bear B) giraffe

C) Fox D) leopards

2. A house waste should be thrown into _____

A) dustbin B) floors

C) Gardens D) none of these.

3._____ is formed by breaking down of rocks.

A) soil B) humus

C) Wind D) all of these

4. _____is the gaseous state of water.

A) Ice B) steam

C) vapors D) both b and c

5. One should use _____ crossing to cross the roads.

A) Subways B) zebra crossing

C) Footpath D) none of these.

**Section B (2+2+2+2+2=10 M)**

**Very short question and Answer (Type -1)**

6. Injury or accidents can occur at home also. So give few points of safety rules that how a person can be safe at home.

7. How soil is formed from breaking of rocks?

8. Do you think that living things feel changes around them? How?

9. Define these: A) condensation B) liquids

10. What are man-made fibres? Give examples related to it?

**Section C(3+3+3+3+3=15M)**

**Short question and answer (Type -II)**

11. Write few lines about humus and nutrients.

12.i) Rohan put some ice cubes in his juice. But the ice cubes disappeared after some time. Where did they go?

ii) Give examples of the following:

A) Constituents of soils: _____ _____ _____

B) Herbivores _____ _____ _____

C) Animals which swallow their food whole. _____ _____

13.

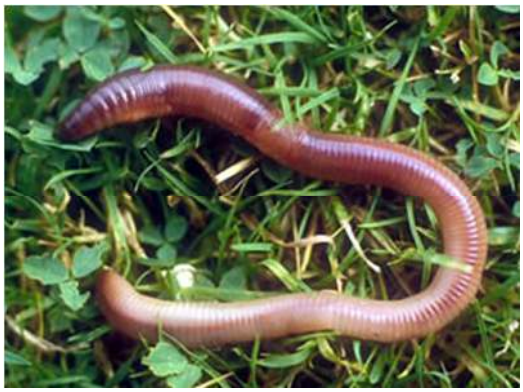

Identify the picture. Write at least three lines about it? It is also known as_____.

14. i) How do herbivores such as cow, buffaloes, goat and camels eat their food? Explain briefly.

ii) Find the odd one out. And give reason also.

A) Cow dear rat camel
B) Frog toad squirrel snake

15. Why do we need to have netting doors and windows at home?

**Long question and AnswerSection D (5+5+5+5=20M)**

16. i) Write the difference between solid and liquids. (Any two points) (2m)

ii) Write at least three features of each living and non-living things. (3m)

17. Read the Comprehension and answer the following questions. (3m)

Food contains five main components. Carbohydrates, fats, vitamins, and minerals. Our body needs all these components in adequate amounts to remain healthy. The sources and functions of the five main component are different and listed below:

| **Components of food** | **Function** | **Sources** |
|---|---|---|
| **Carbohydrates** | Provide energy | Bread, rice, wheat, fruits , sugar and potato |
| **Fats** | Provide energy and also store it for later use. | Meat, vegetables, oil, milk butter cheese and dry fruits. |
| **Proteins** | Helpful in growth and muscles building and making the bones strong | Chicken, fish, eggs, milk, cheese, pulses and soya bean |
| **Vitamins and minerals** | Needed in small amount. Help to fight diseases | Fruits and vegetables, fishes, egg and milk. |

Cambridge INTERNATIONAL SCHOOL
An I-League School
PHAGWARA (Pb.)

Half Yearly Exam( Revision paper) (2018-19)

**Grade: 3**

**Subject: S.S.T.**

**Duration: 3 hrs.** **Maximum Marks: 80**

**Teacher Incharge:** **Name of student:**

---

General Instructions:

- **Read the question paper carefully during the READING TIME.**
- **The question paper comprises of 4 sections i.e. Section A, B, C and D.**
- **Section A carries _____ questions of _____ mark(s) each.**
- **Section B carries _____ questions of _____ mark(s) each**
- **Section C carries_____ questions of _____ mark(s) each.**
- **Section D carries _____ questions of _____ mark(s) each.**
- **Attempt the subparts of the questions (IF ANY) with the main question only.**
- **All the questions are compulsory. Answers must be properly numbered.**
- **Handwriting should be readable.**
- **Paper must neat and tidy, avoid cutting and overwriting.**
- **Calculations (if any) must be done in the right margin of the answer sheet.**

## SECTION - A

**Q.1MCQS:-** **( 1X5 = 5)**

i) Chandigarh is a _____
a) City b) State
c) Country d) Union territory
ii) _____ is the largest planet to the sun.
a) Uranus b) Saturn
c) Jupiter d) Earth
iii) The water on Earth is present in _____ forms.
a) 3 b) 1
c) 4 d) 2
iv) We can save our environment by _____.
a) Planting trees b) Cutting trees
c) Wasting water d) Honking of horns
v) Smoke released from vehicles caused _____ type of Pollution.
a) Air b) Water
c) Land d) None

Name these:-
1.To use things again and again for some other purposes.
2.The only natural satellite of Earth.
3.A piece of land covered by water from three sides.
4.Centre of the solar system.
5.Number of neighbouring countries in the north.

## SECTION - B

Short questions:-
i)What is rain water harvesting?
ii)

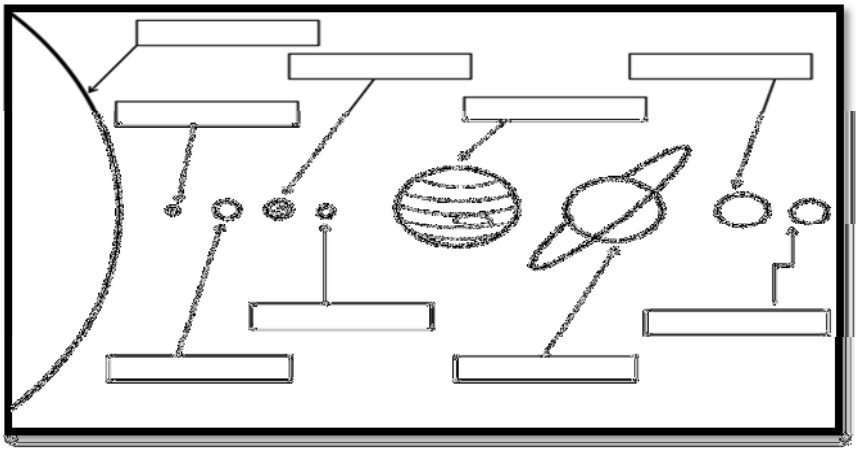

Identify , name and label the picture given below.

iii) 'The water is not fit for drinking'. Write three causes of water Pollution.
viii) What is unity in diversity in India?

## SECTION - C

Long Questions:-
i) Write five ways you can help to save the environment around you.
ii) Explain the process rotation of Earth with help of diagram.

## SECTION - D

**Comprehension passage:-**

Discipline helps in the easy and efficient completion of your work. Working with discipline makes you do the activity most suited to the hour. As a student you need to study. It is best to study in the early hours of the morning when the mind is fresh after a full night's sleep. If you wake up late you lose out on the most productive time of the day. Likewise, if you engage in useless and wasteful activities, you fail to do what is important to reach your desired goals. It is, therefore, good to draw up a practicable time-table and work according to it.

Working in an orderly fashion helps in developing discipline. If you work in a systematic and organised way, you can accomplish your work more easily. You can also avoid getting stressed out. You can be disciplined by following rules. This will make your work simple.

a)Why it is important to be disciplined in a student life ?

b)Which is best time to study and why?

Ques.ii)Mark the following neighboring countries of India on the map:-

1.One neighboring country whose name starts with alphabet ‘T’

2.Two neighboring countries of the west side of India.

3.Water body on the east side of India.